PENSAMIENTO MATEMÁTICO

CUANTIFICANDO HASTA EL 20

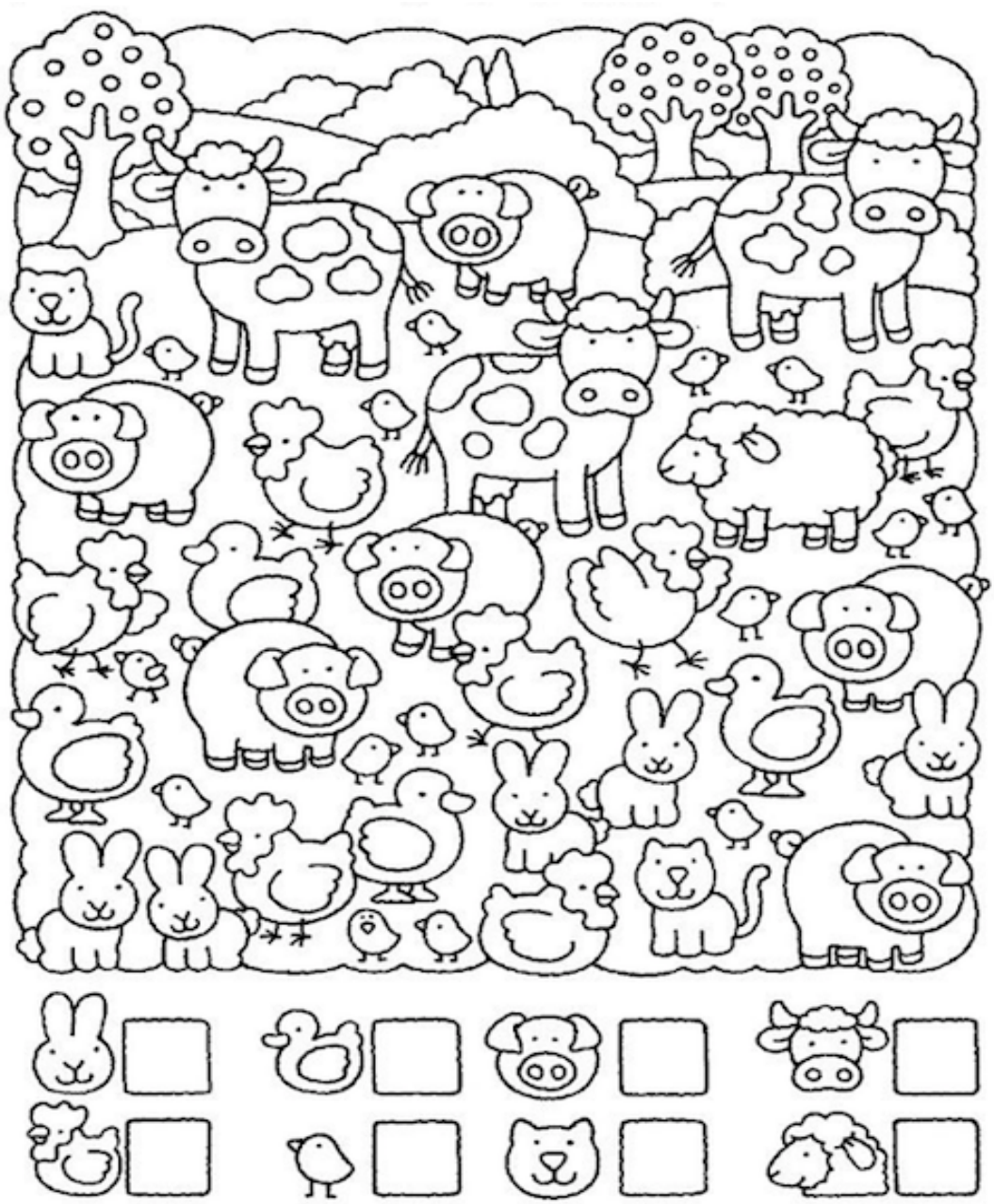

- Cuenta y escribe el número que indica cuantos dibujos hay de cada uno, no te olvides de utilizar alguna estrategia de conteo.
- Recuerda realizar el trabajo de manera autónoma y enviar fotos a tus Misses.